# ЗНАЙОМСТВО ІЗ ЦИФРАМИ ТА ЧИСЛАМИ

1

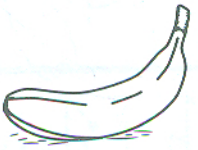

2

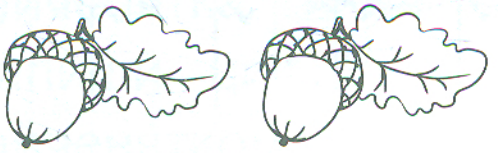

3

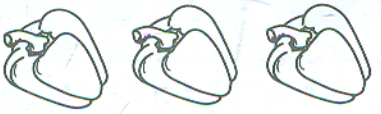

4

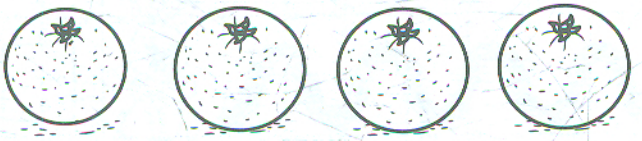

5

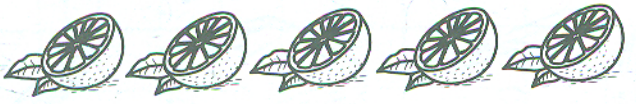

6

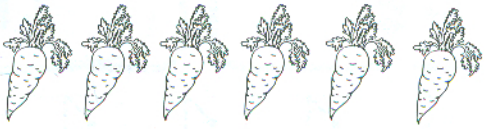

7

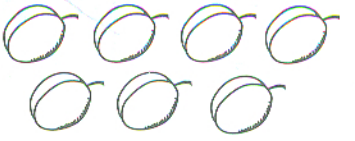

8

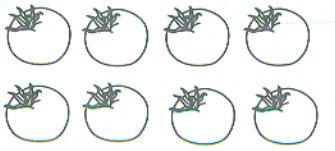

9

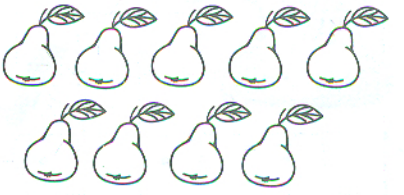

10

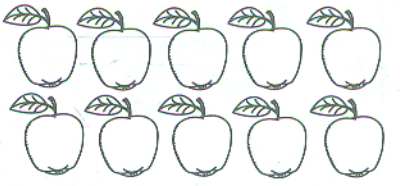

# ЦИФРА 1

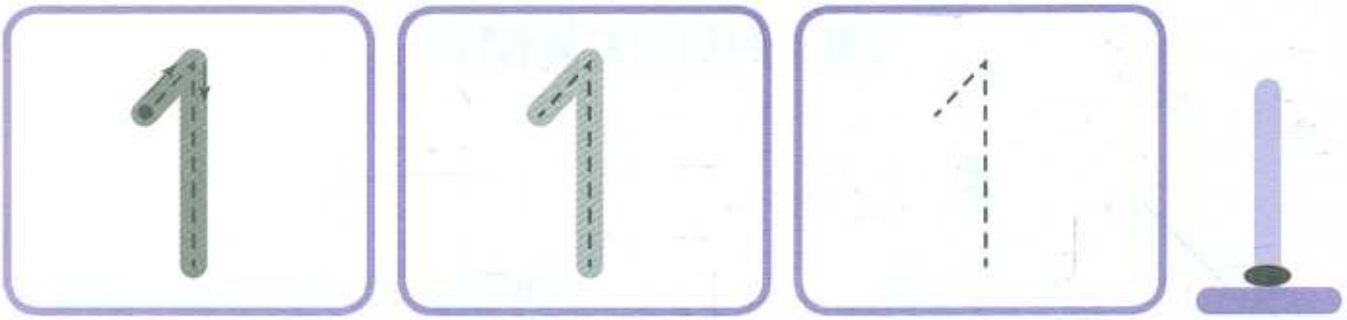

- Розфарбуй одну квітку та одне яблуко.

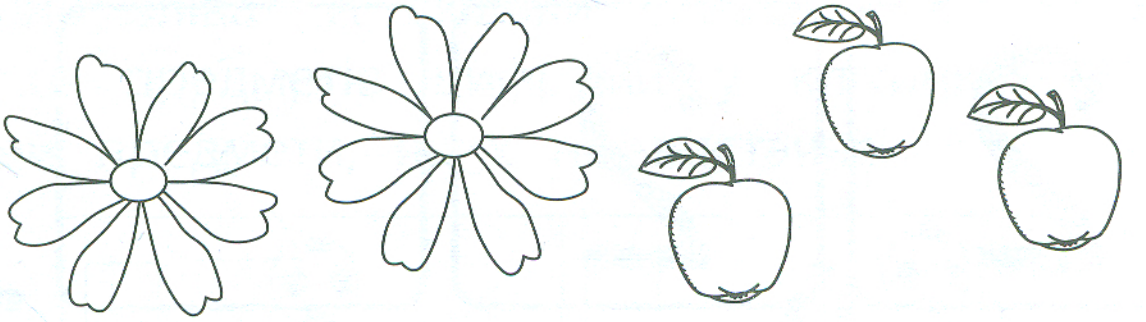

- Зайченятка біжать до лісу, кожен своєю доріжкою. Пройди цими доріжками. Покажи зайченятка, який прибіжить до лісу першим. Напиши цифру «1» у квадраті поряд із цим зайченятком.

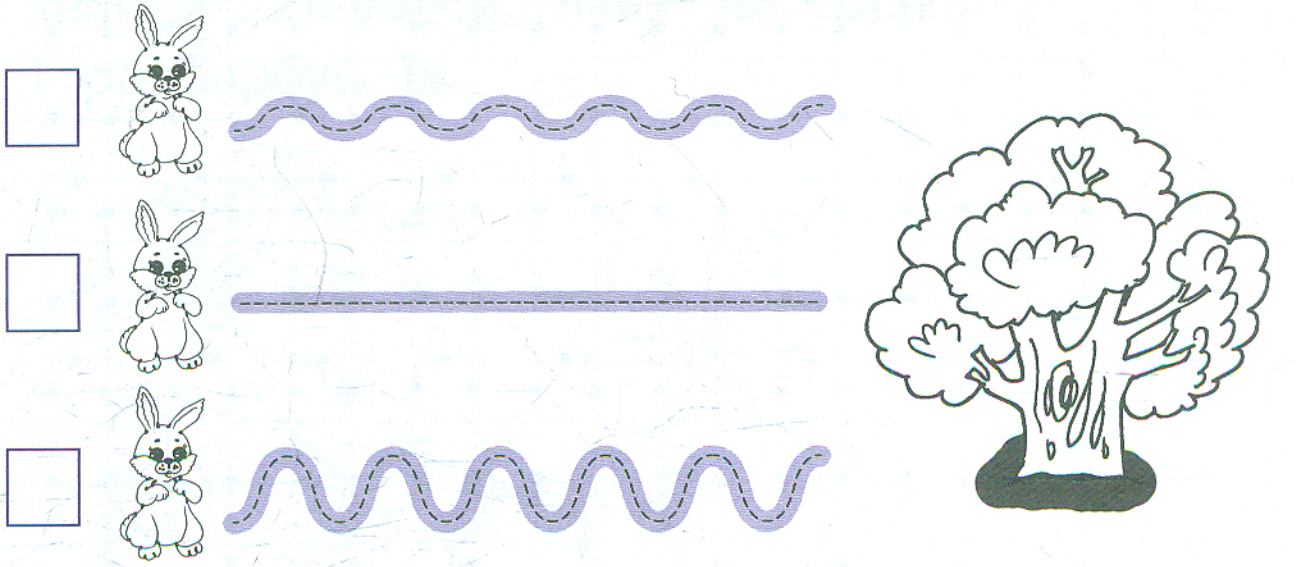

- Обведи предмети, яких на малюнку по одному.

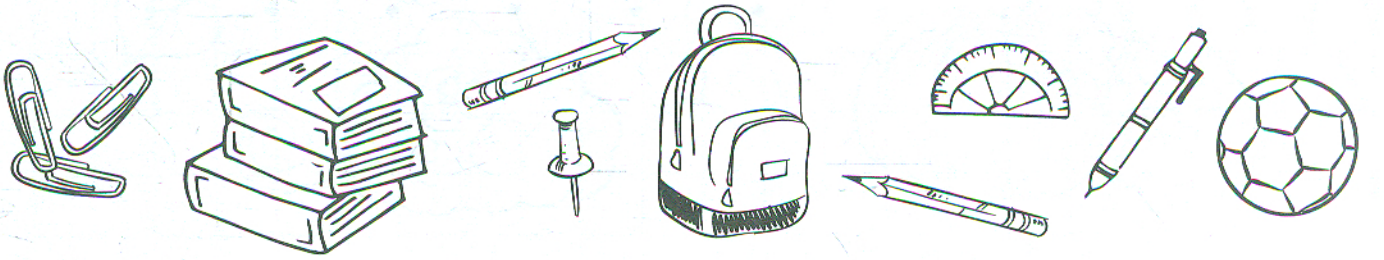

# ЦИФРА 2

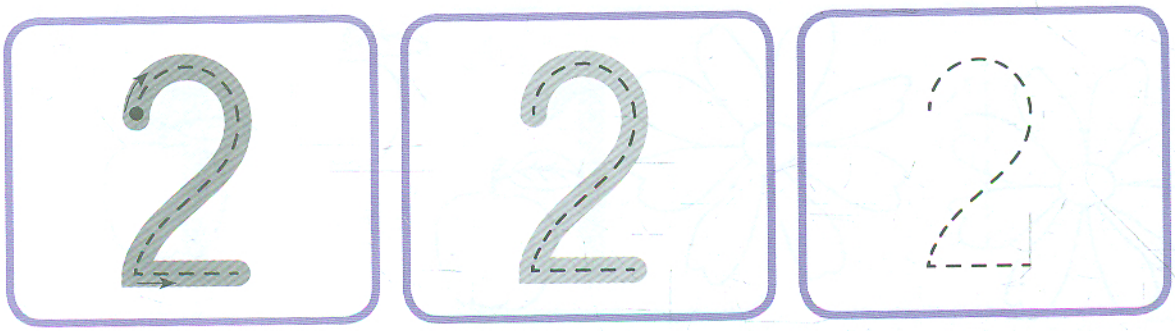

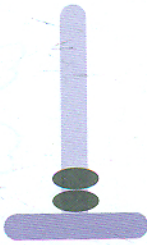

- Розглянь таблицю. Скільки предметів зображено зліва? А скільки справа? Запиши кількість предметів цифрами у клітинках. Намалюй предмети, яких не вистачає.

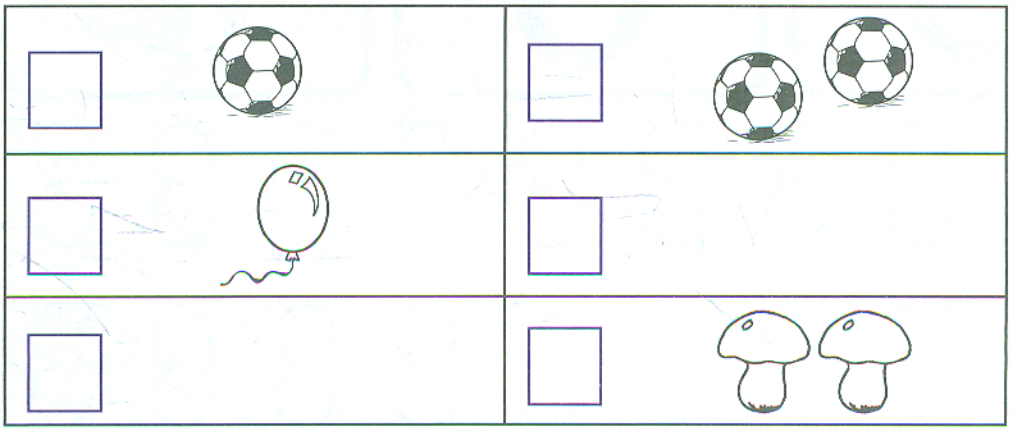

- Знайди предмети, яких на малюнку по двоє, і розфарбуй їх.

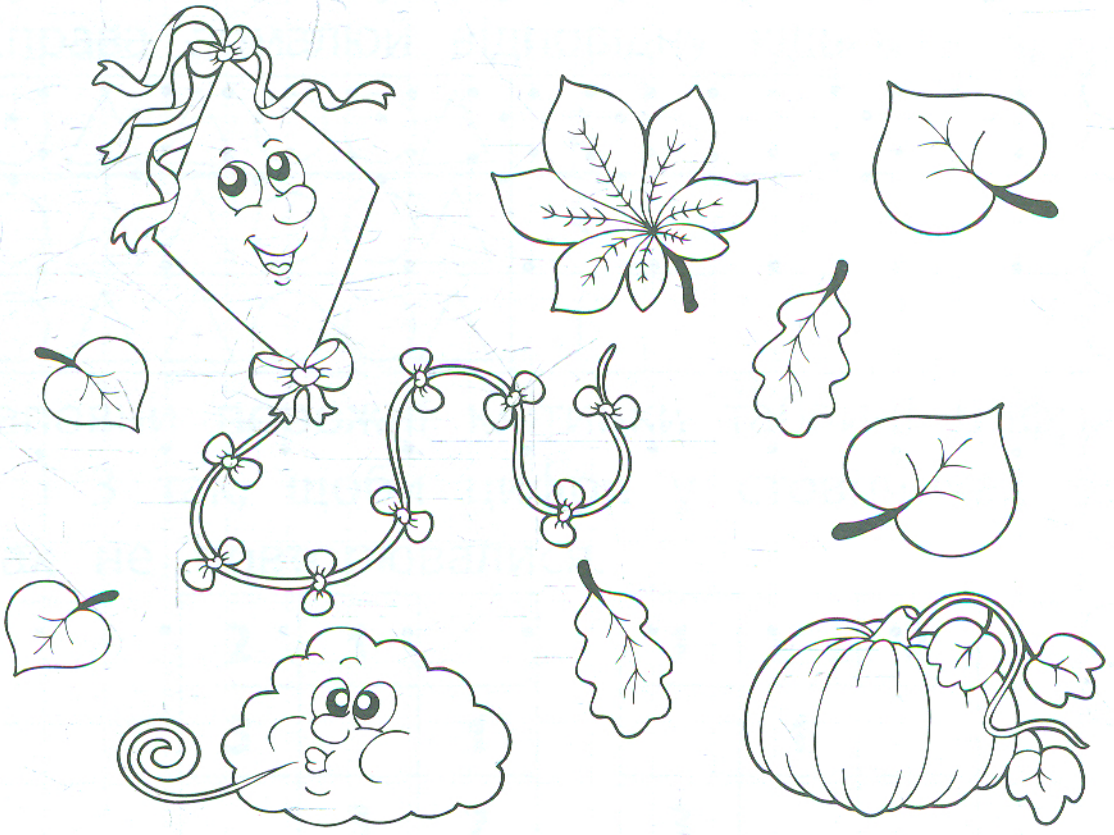