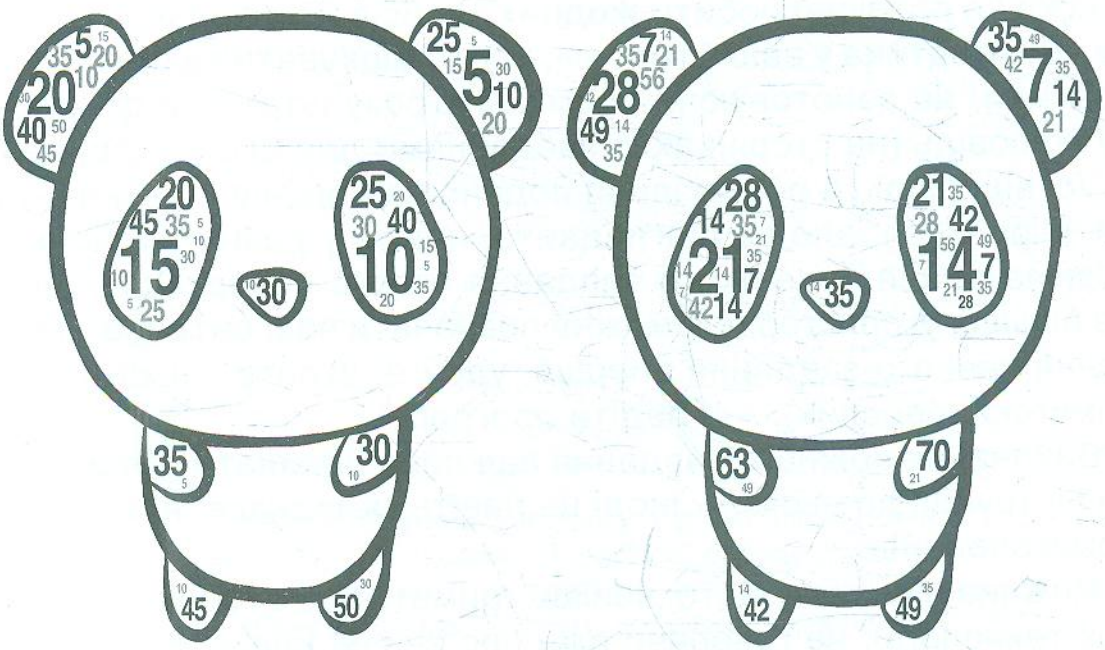

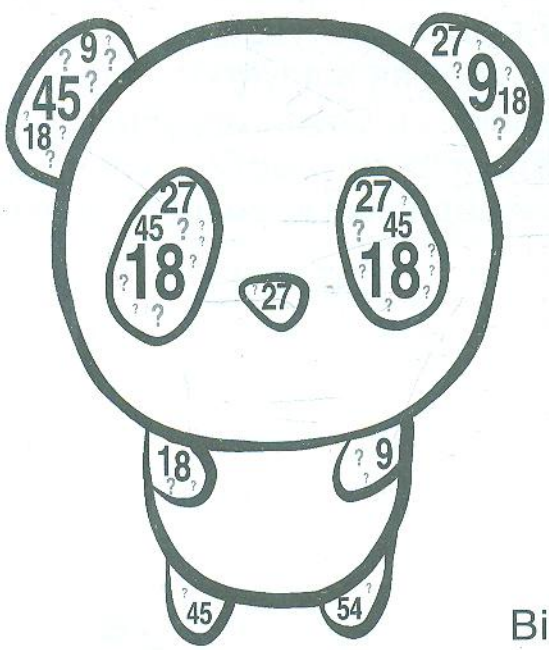

Веселі пандочки так само, як і ти, обожнюють математи
Уважно розглянь рисунок, визнач закономірність та за
ши числа, яких бракує на рисунку третьої тваринки.

Відповідь: _____

2

Запрошуємо до математичного кафе!

Визнач закономірність і запиши числа, пропущені на рисунках тортика й тістечок.

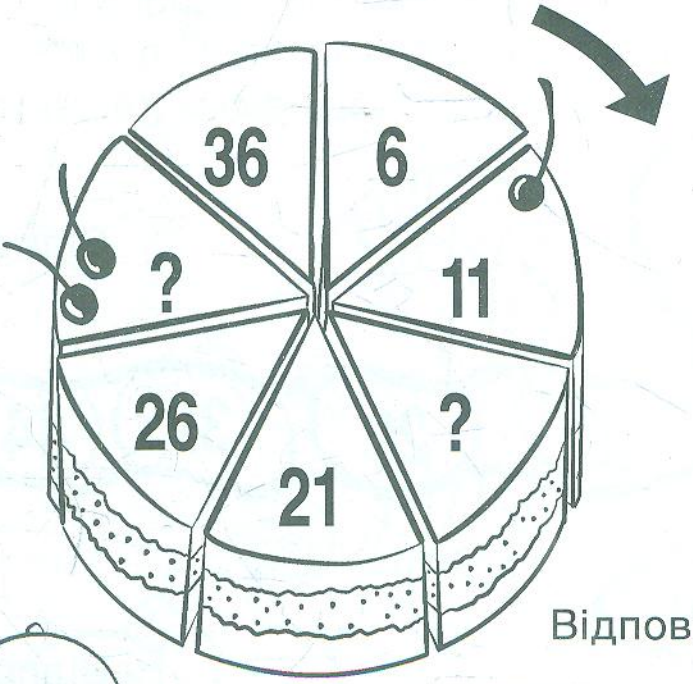

Відповідь

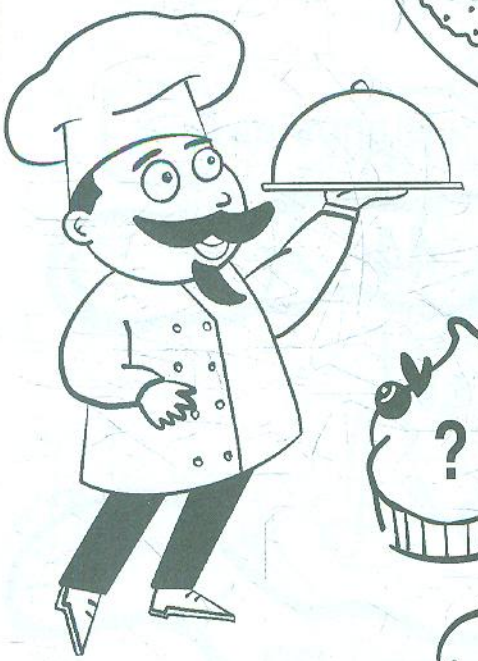

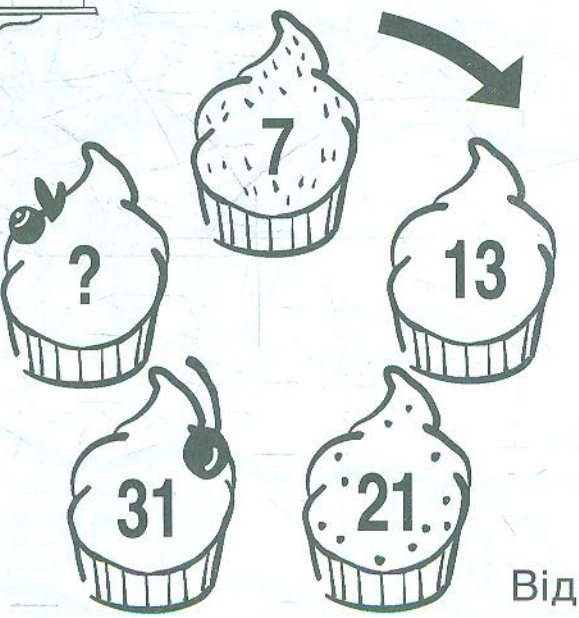

Відповідь