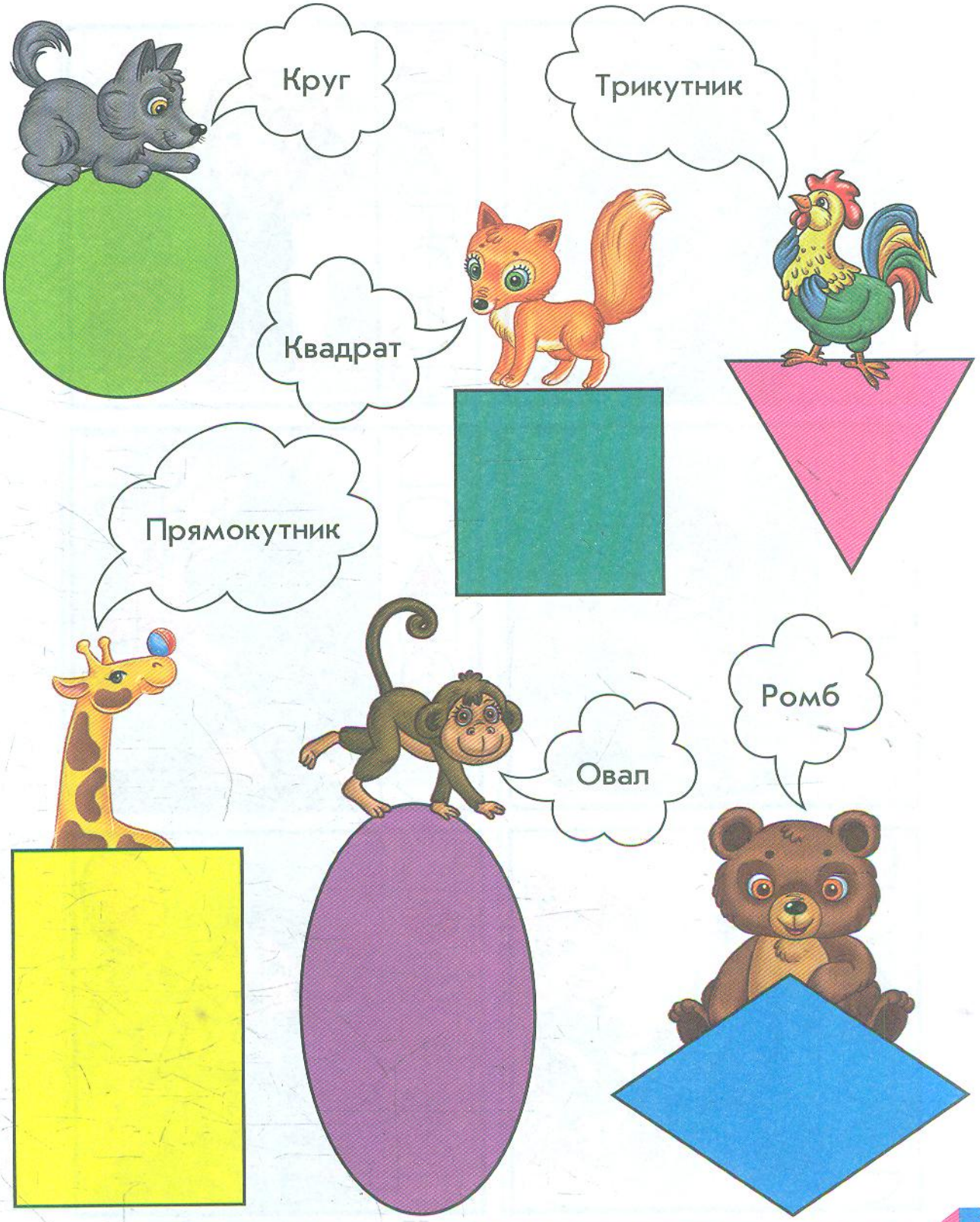

Покажи, де круг, квадрат, трикутник, овал, прямокутник і ромб.

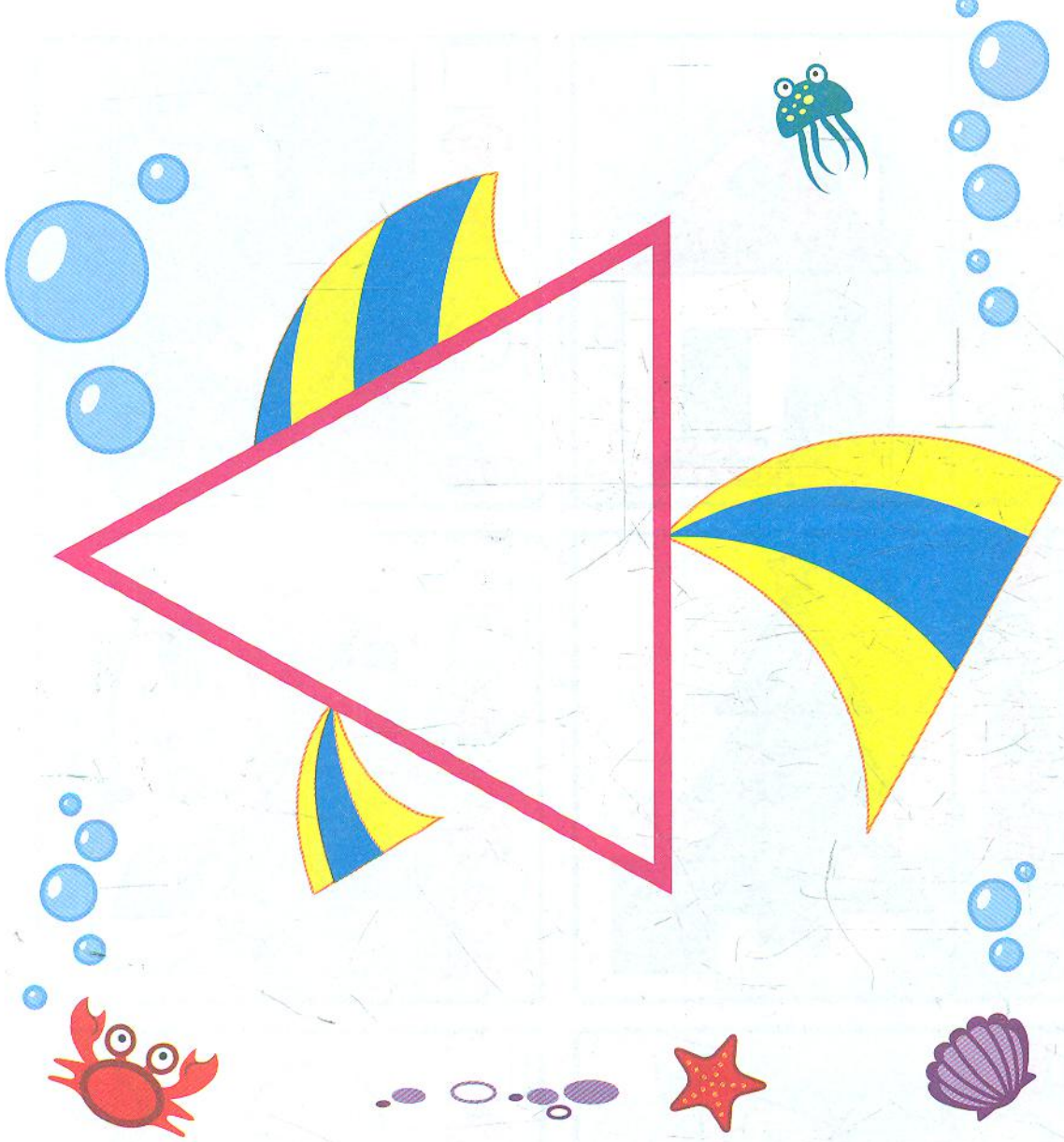

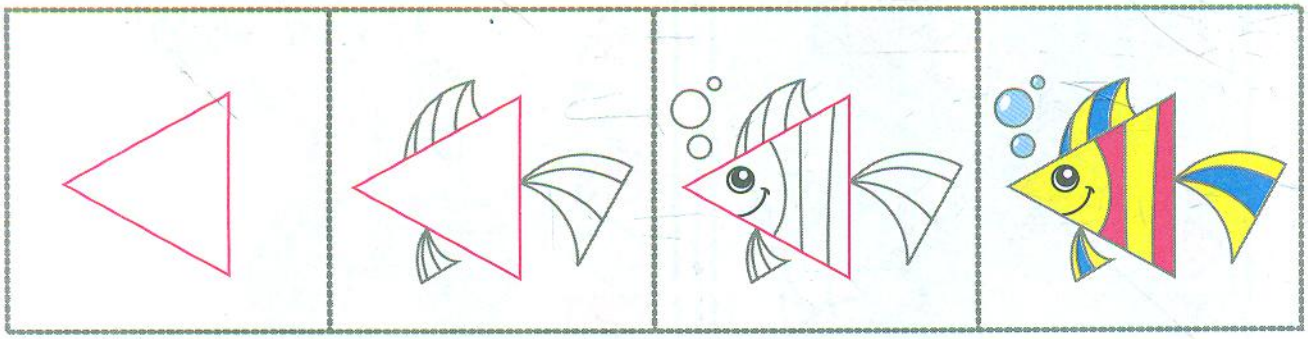

Перетвори трикутник на рибку.

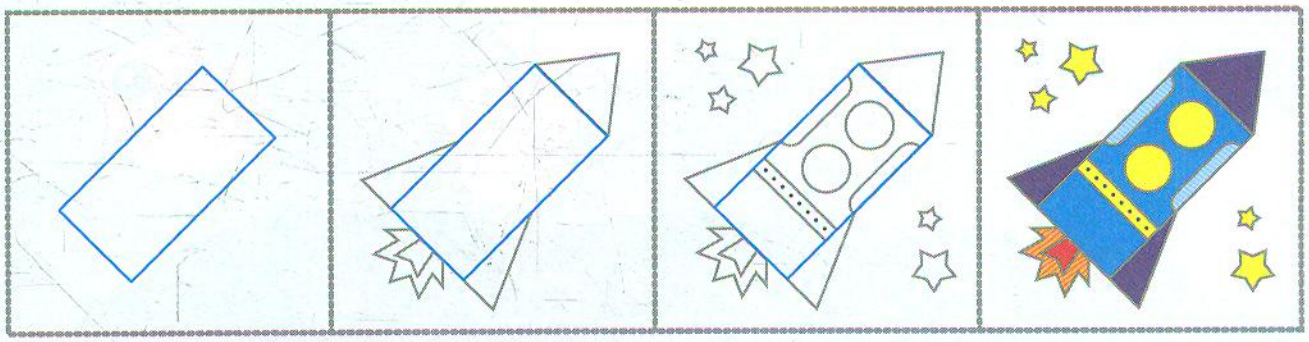

Перетвори прямокутник на ракету.

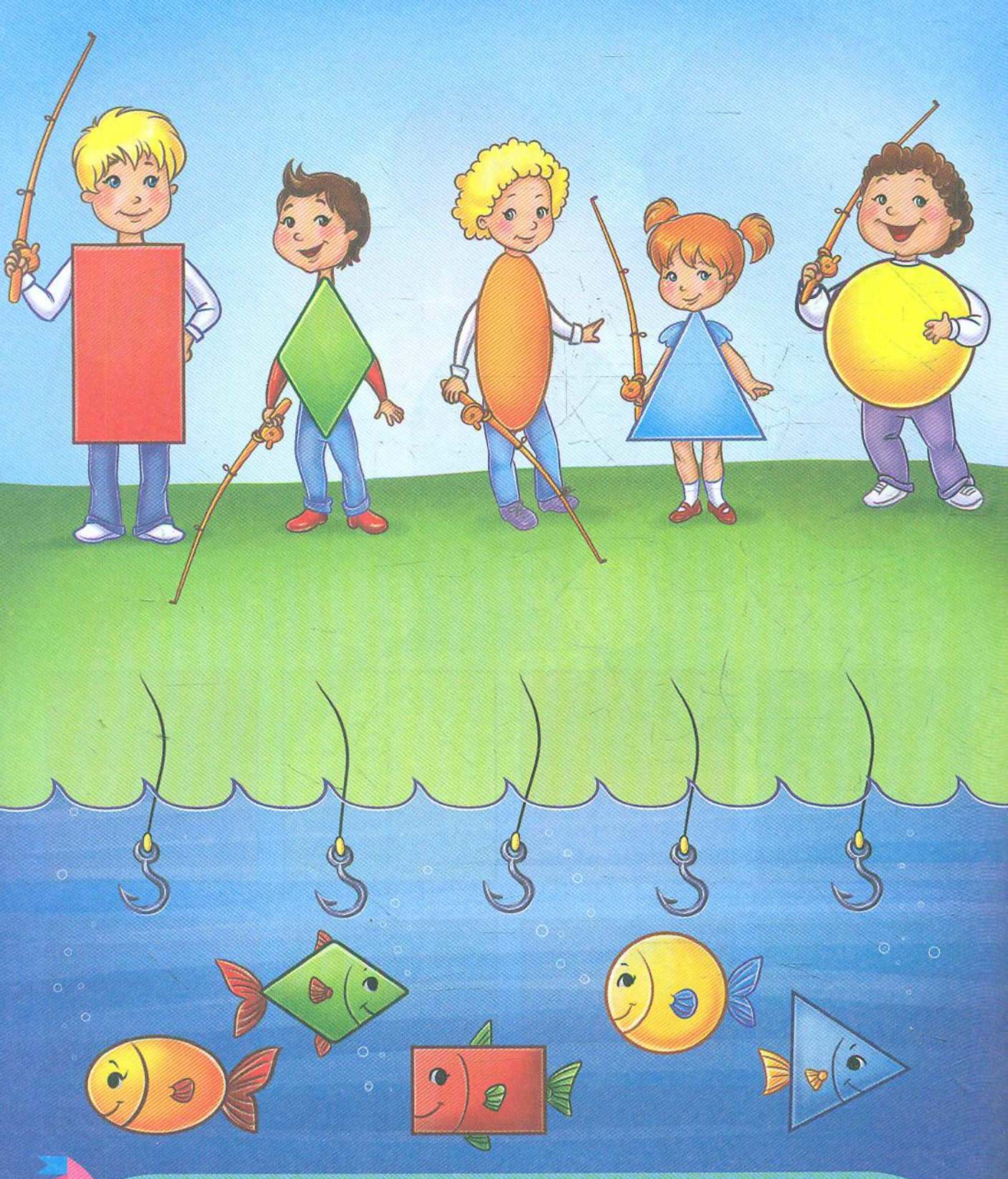

Яку рибку впіймає кожен із чоловічків?
З'єднай правильно.