Скільки предметів ти бачиш? Полічи за зразком. Відповідь намалюй.

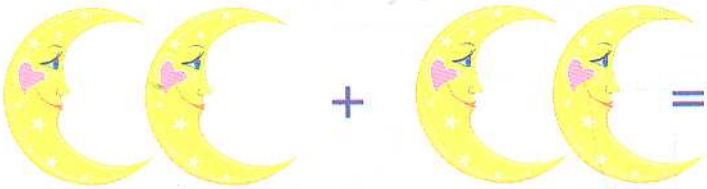

(два плюс два дорівнює чотири)

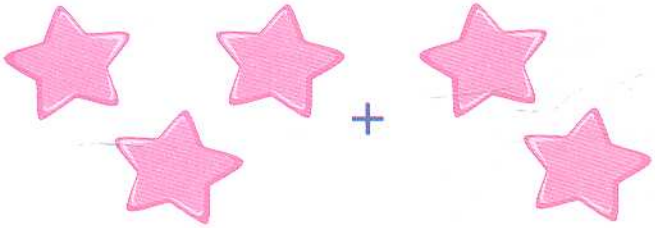

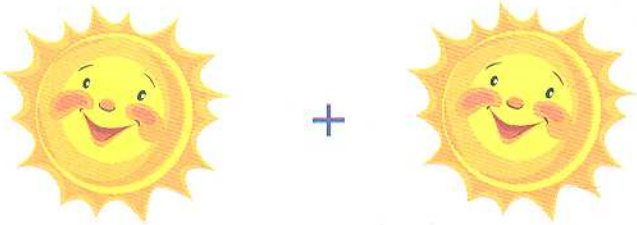

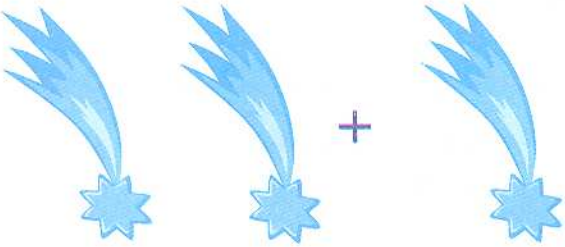

Скільки солодощів ти бачиш? Полічи та намалюй відповідь.

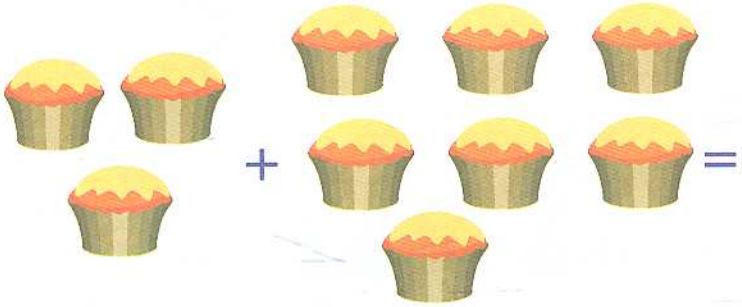

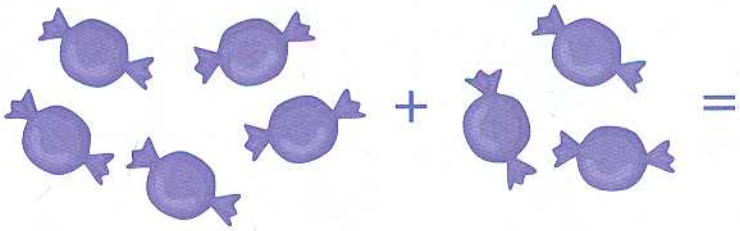

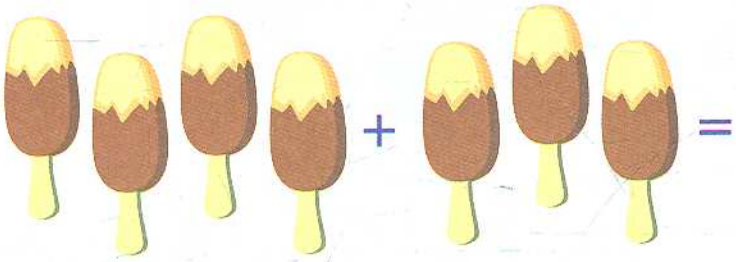

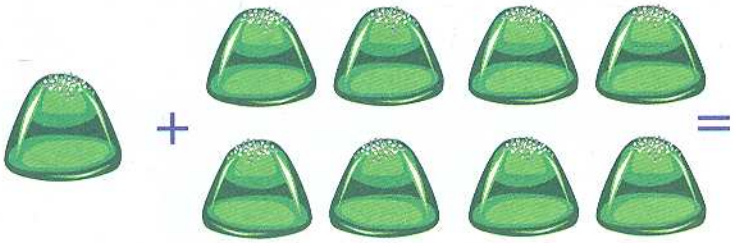