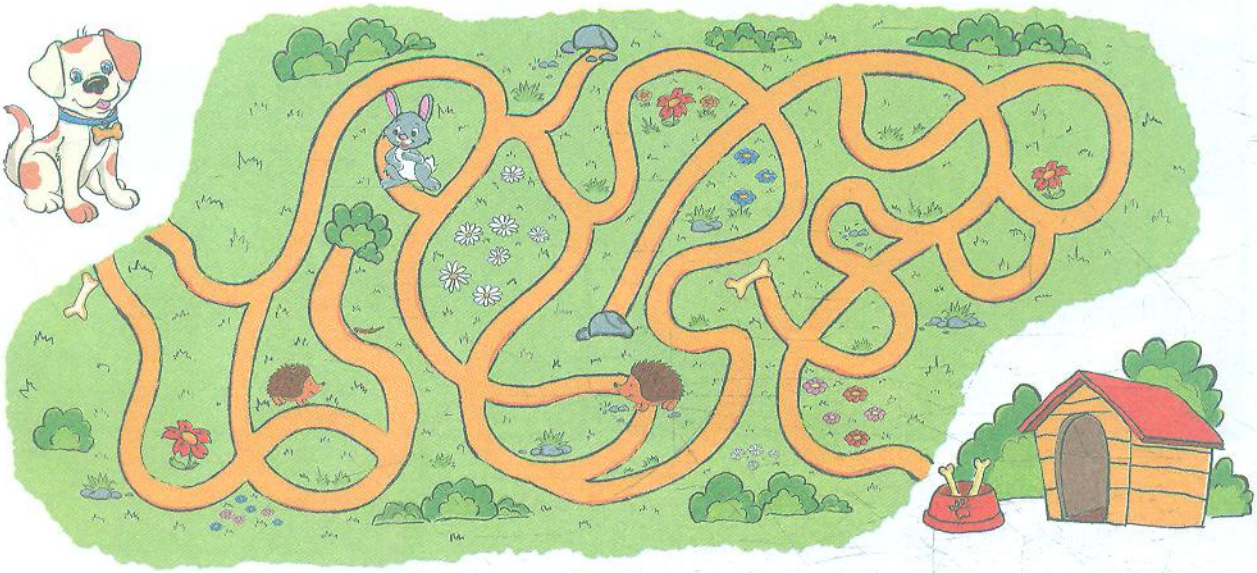

Проведи доріжку від песика до будки, не зачепивши жодного об'єкта.

Заповни пропуски.

15	+		=	21
35	−	18	=	
	:	5	=	3
4	×		=	16
25	−	19	=	

Розфарбуй паву.

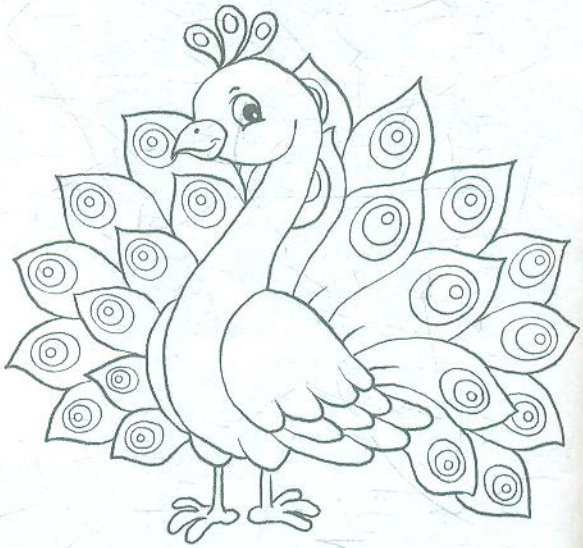

Пронумеруй подарункові коробки від найнижчої до найвищої.

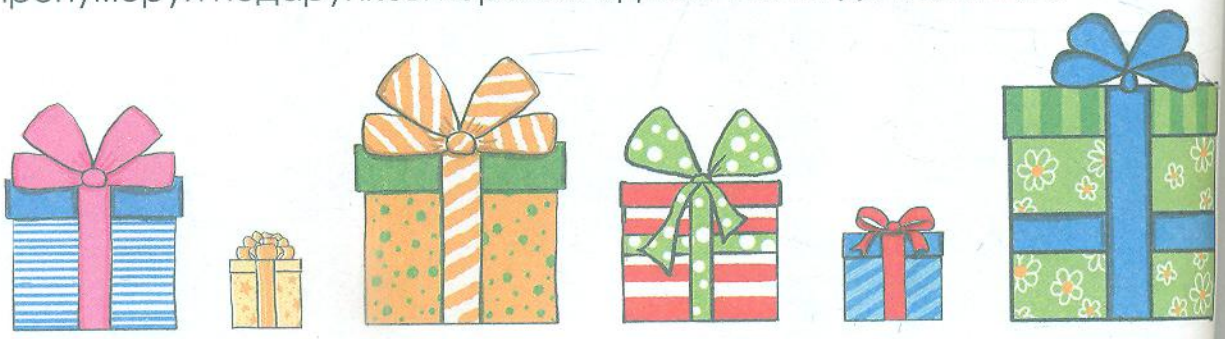

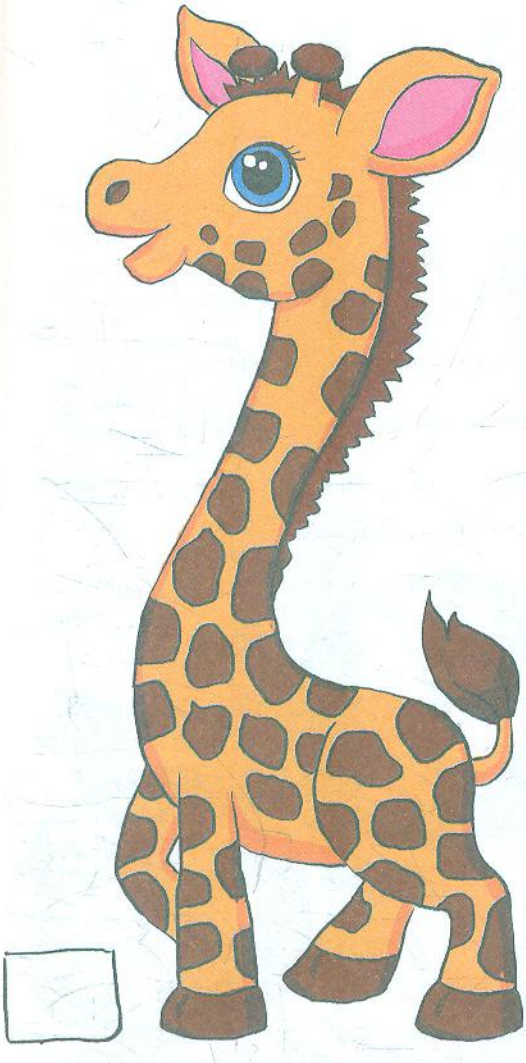

Полічи плями на тілі жирафи.
Скільки їх? Запиши.

Намалюй свого хатнього улюбленця.

Розглянь малюнок.

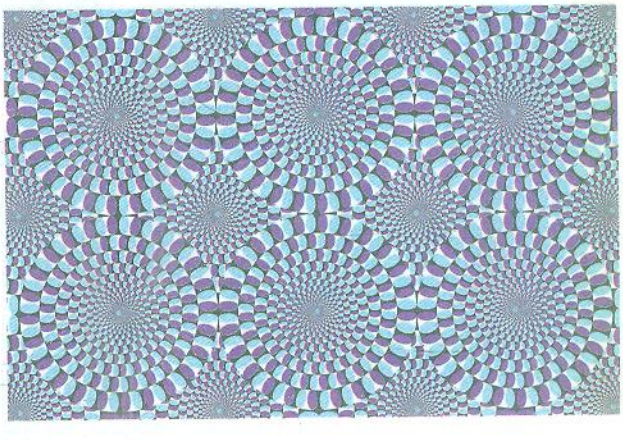

Чи обертаються кола?

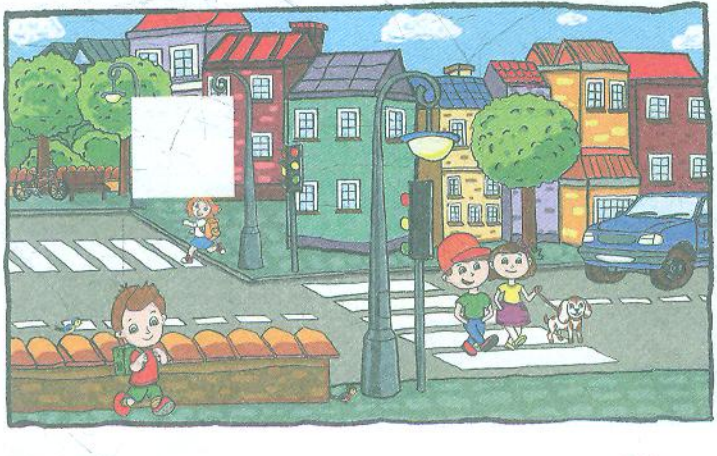

Який фрагмент малюнка відсутній?

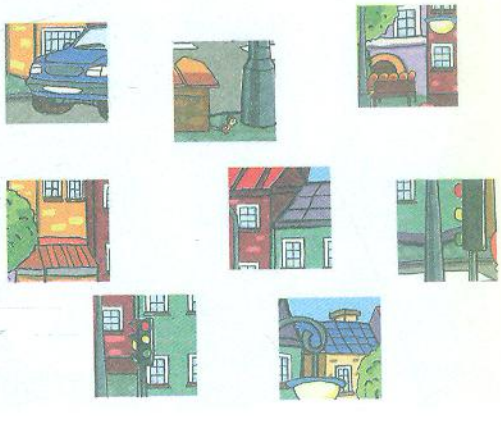