ГЕОМЕТРИЧНІ ФІГУРИ

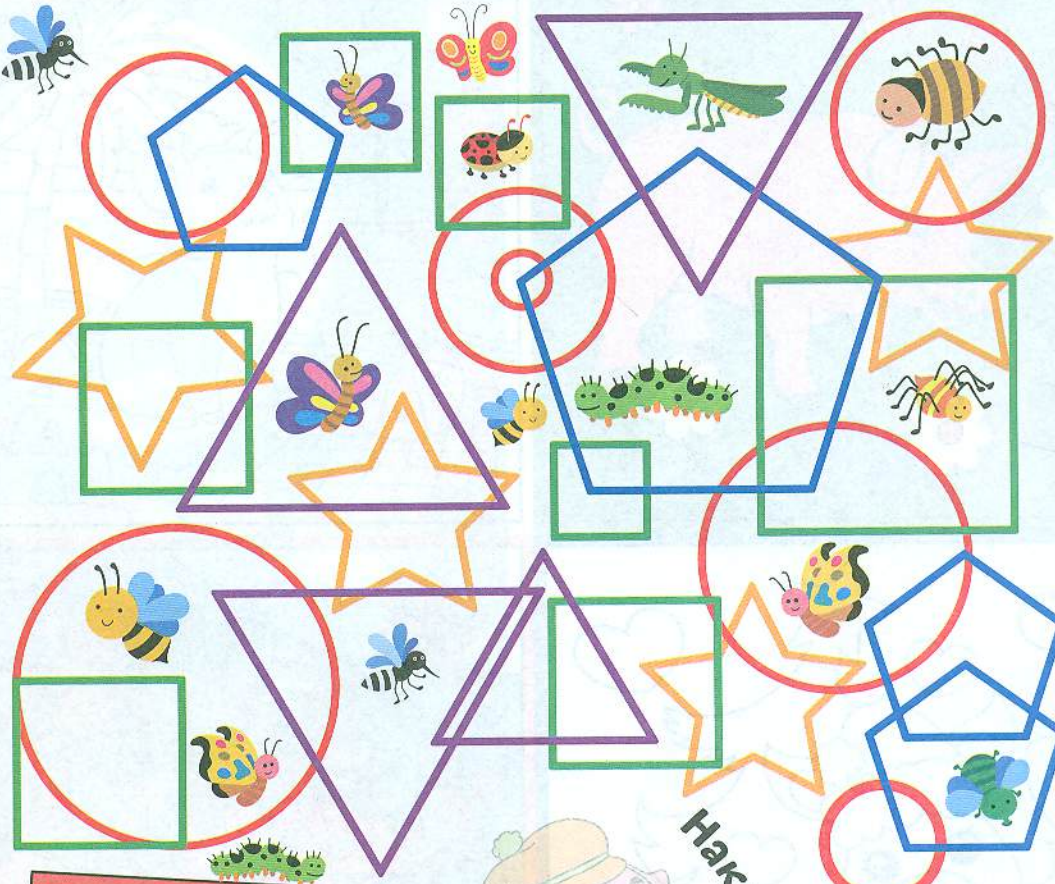

Порахуй геометричні фігури та впиши їхню кількість у відповідну фігуру.

Куди йде поросятко? Запиши.

Наклей наліпку.

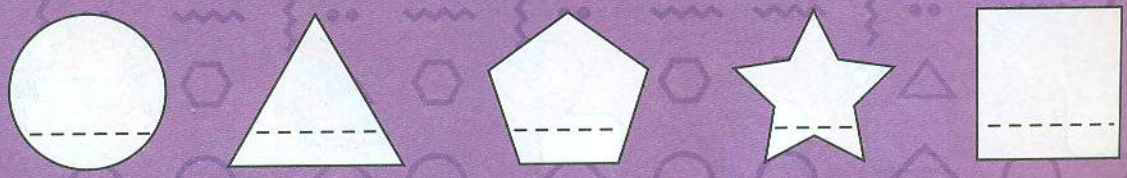

Яких фігур найбільше?

БЕЗЛІЧ

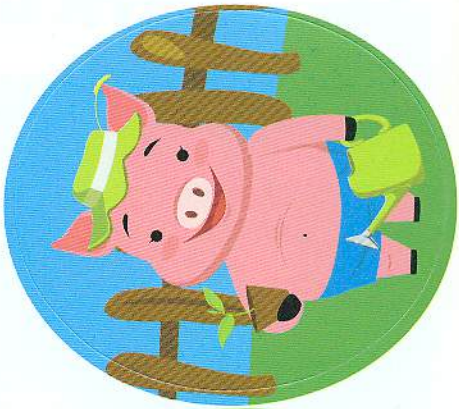

Роздивись малюнок та розкажи, хто чим займається?

Наклей наліпку.

Порахуй усіх поросят.

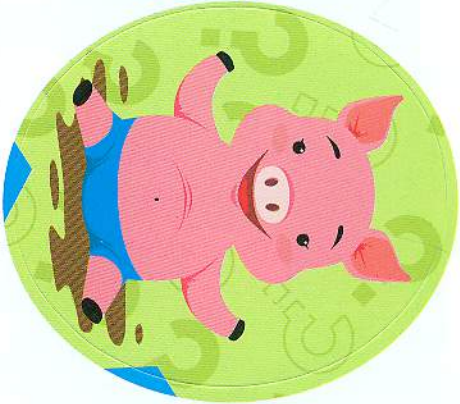

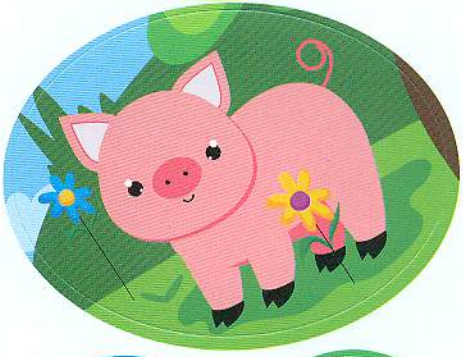

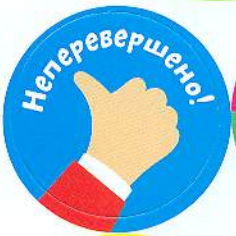

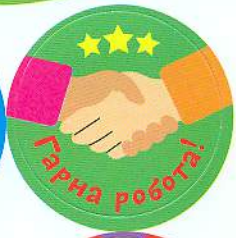

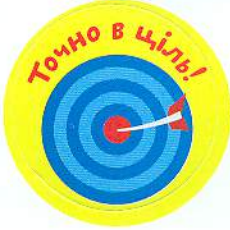

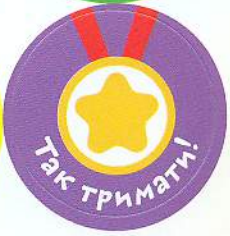

Скільки пацят борсається в багнюці?