Полічи предмети. У кожній парі обведи групу, в якій предметів більше.

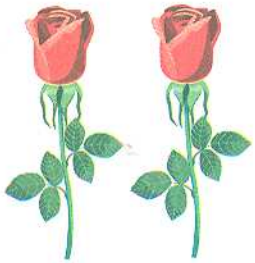

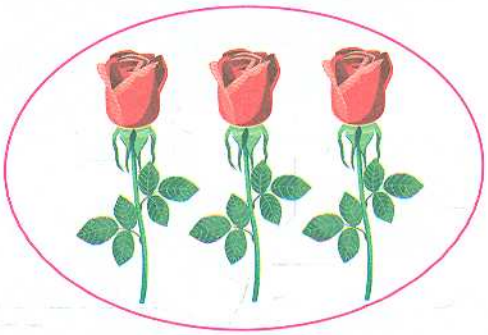

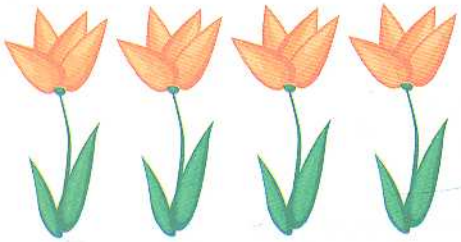

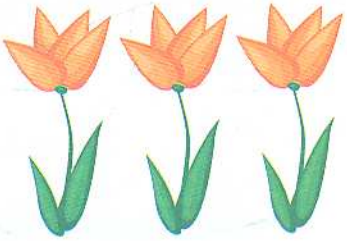

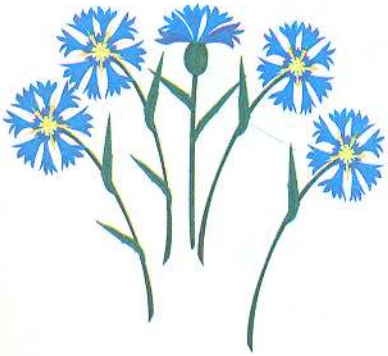

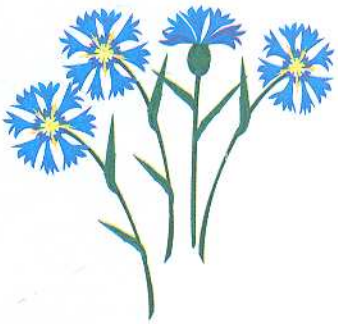

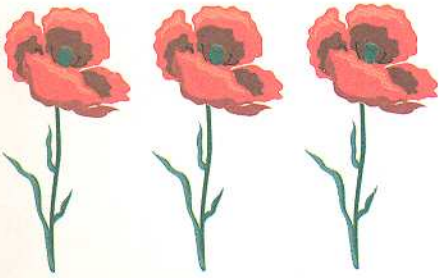

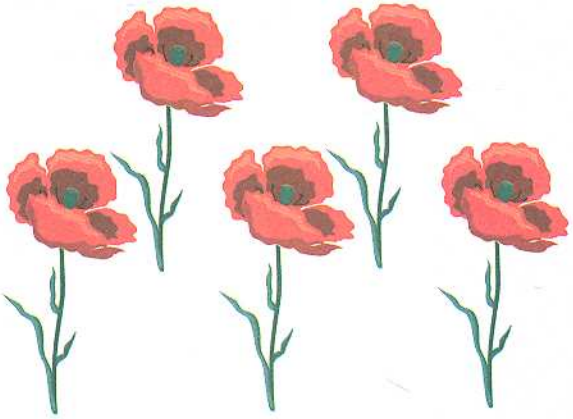

Полічи предмети. У кожній парі обведи групу, в якій предметів менше.

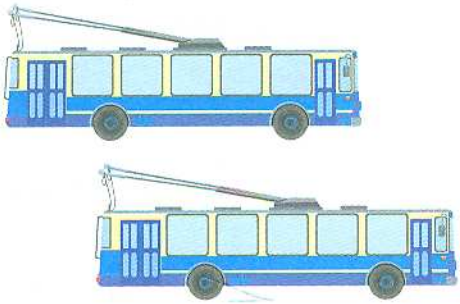

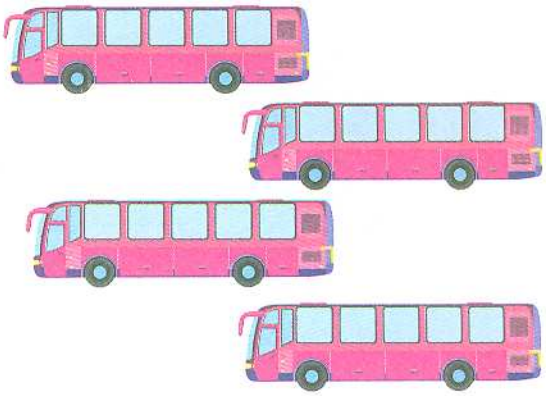

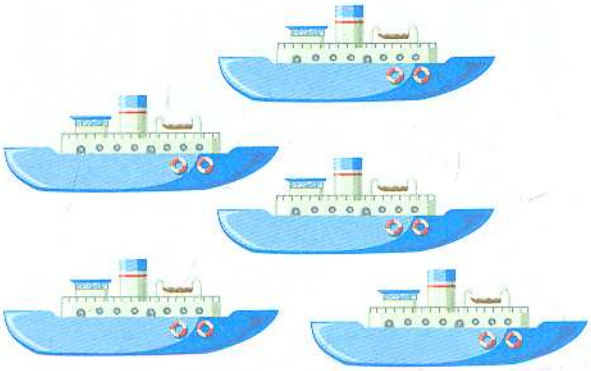

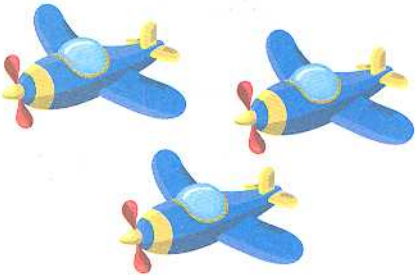

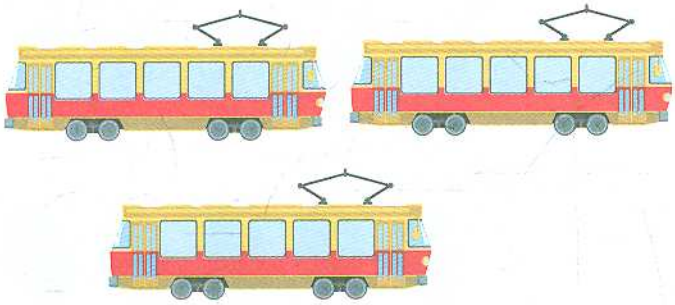

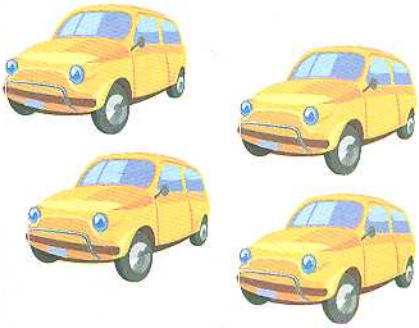

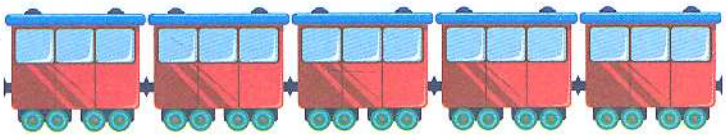

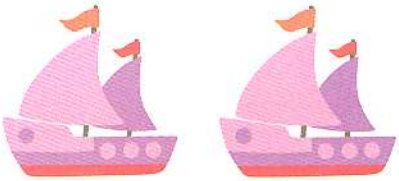