3.

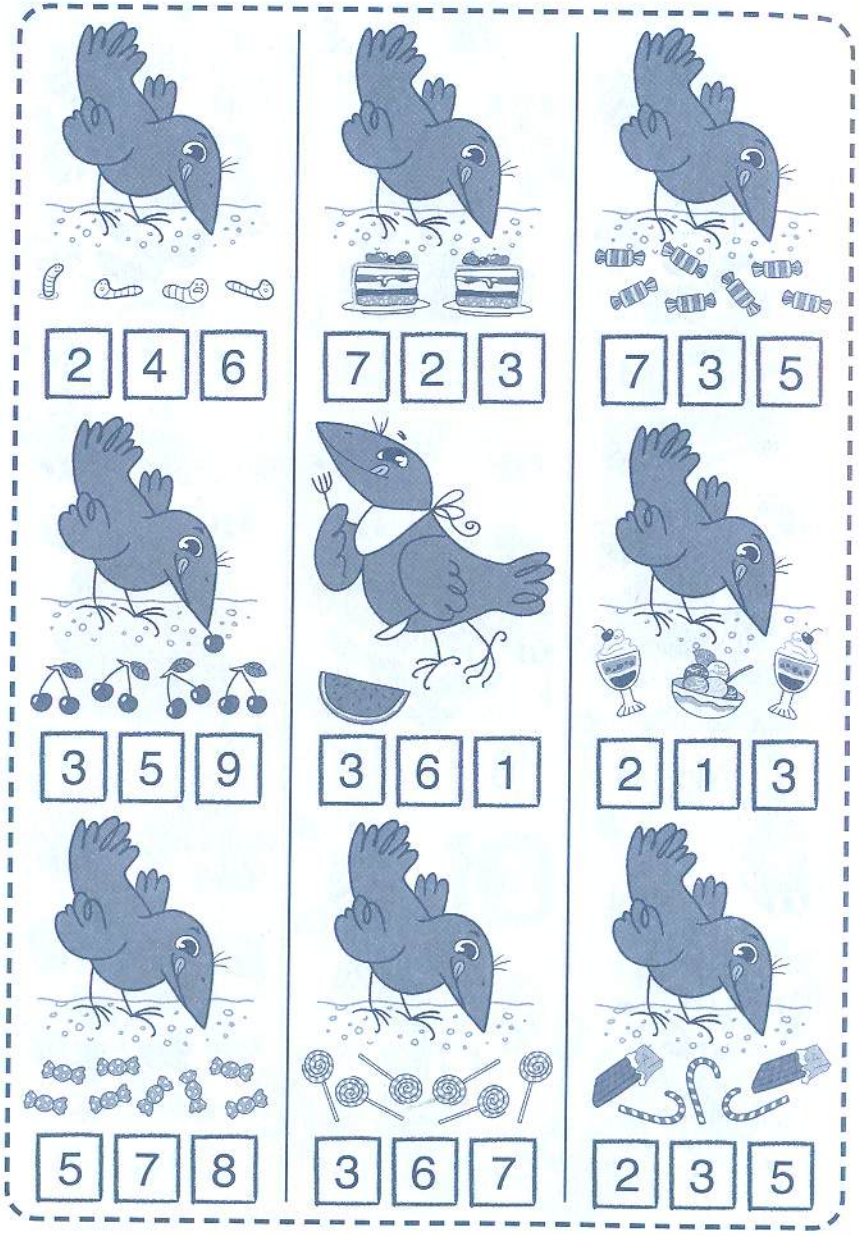

Обчисли кількість предметів перед вороною та обведи цифру, що відповідає результату.

4. Впиши пропущені числа.

1		3	4		6	7	8		10
	2			5		7	8	9	
	2	3		5	6			9	10
1		3	4		6	7		9	10
	9	8		6		4	3	2	
10			7	6	5		3		1
10		8	7		5	4		2	1
	9	8					3	2	

5.

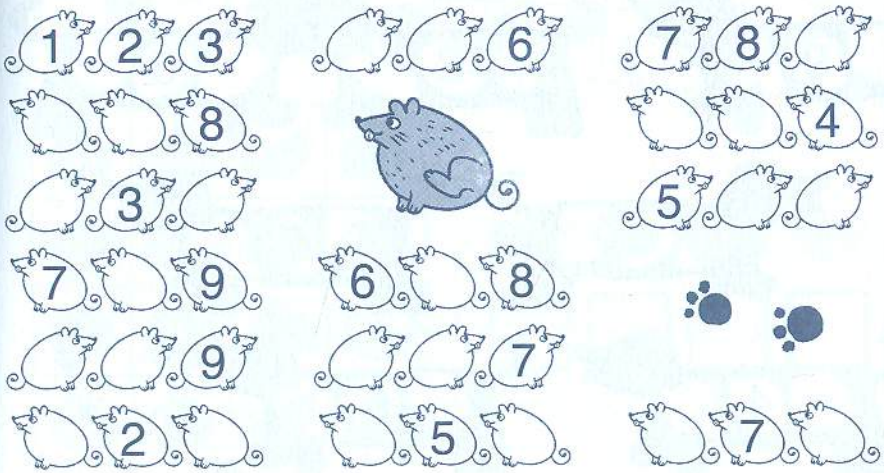

Впиши числа в межах 10.

1 2 3 4 5 6 7 8 9 10

6.

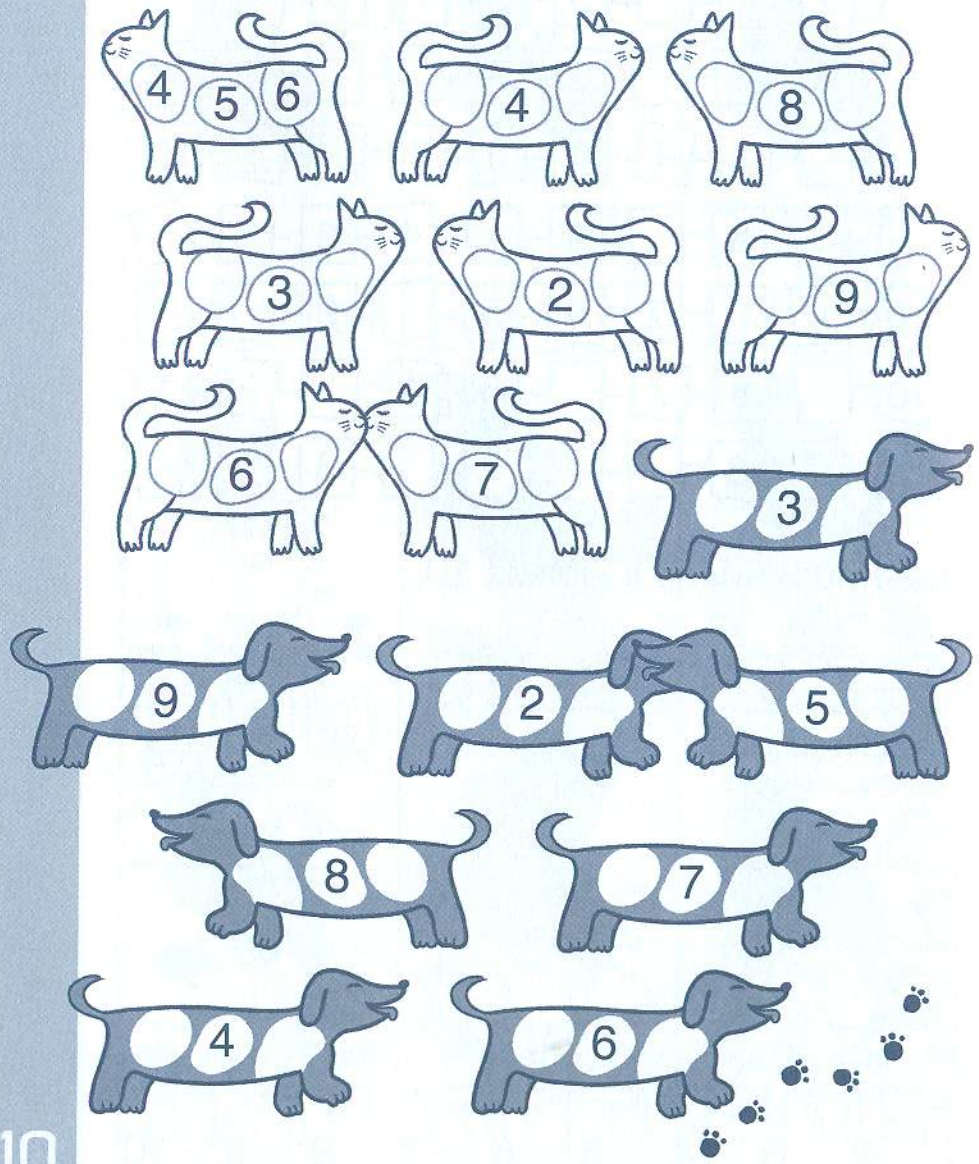

Згадай, яке число називаємо попереднім, а яке наступним. Назви та запиши «сусідів» кожного числа.

7.

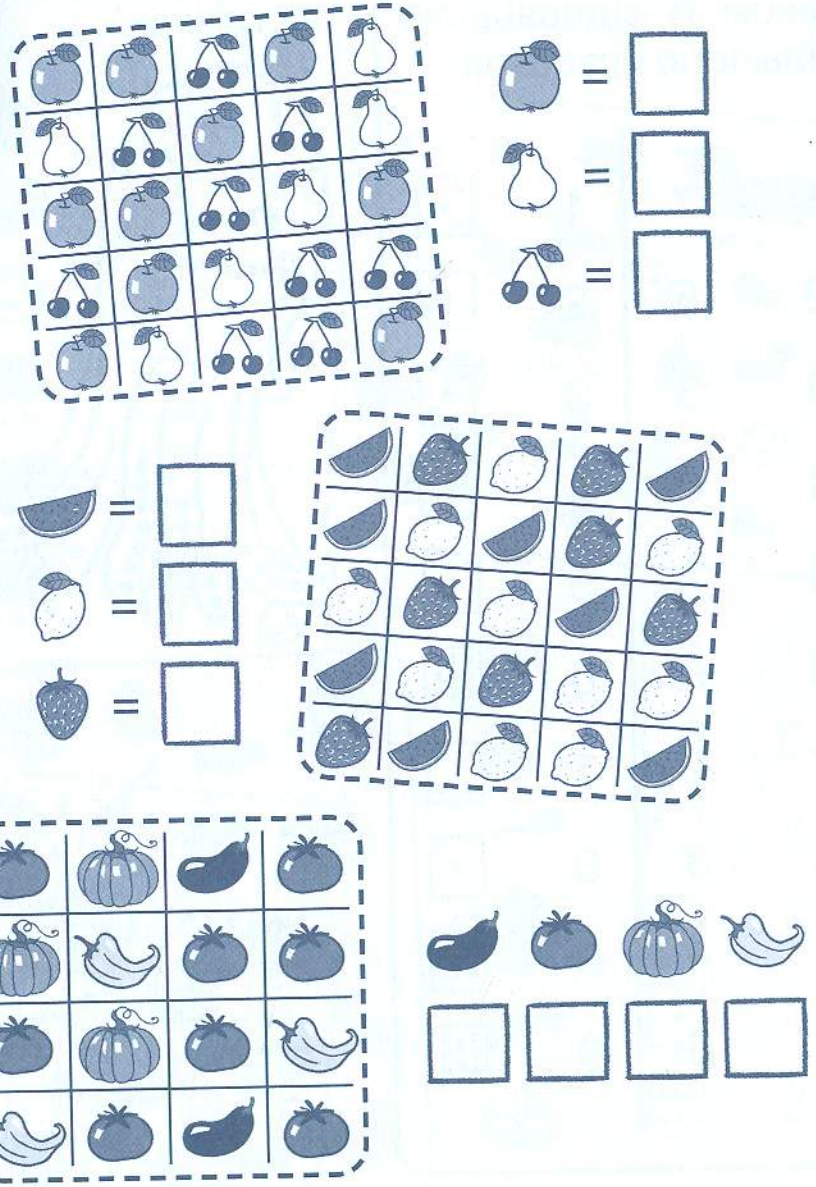

Обчисли кількість плодів та запиши результати цифрами.